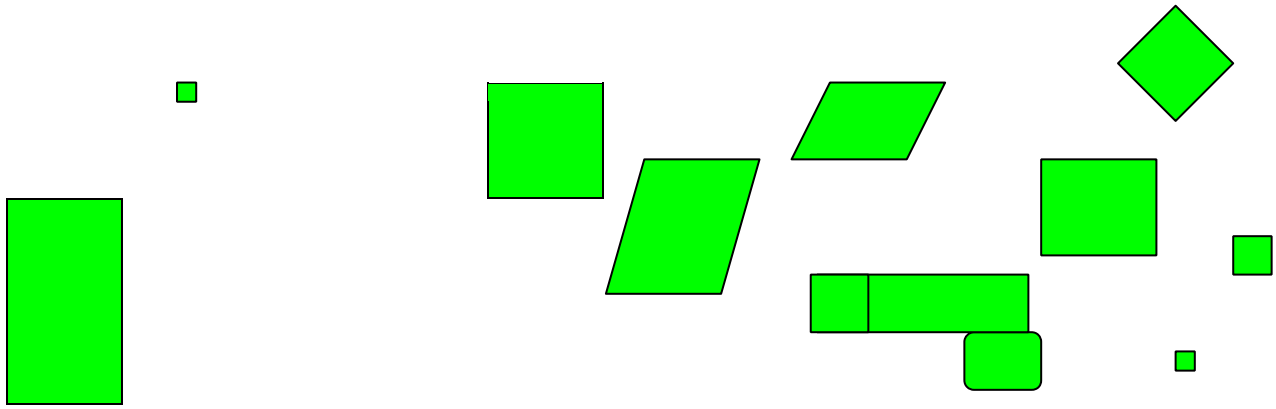

Obrysuj wszystkie kwadraty.

Ćwiczenie 1

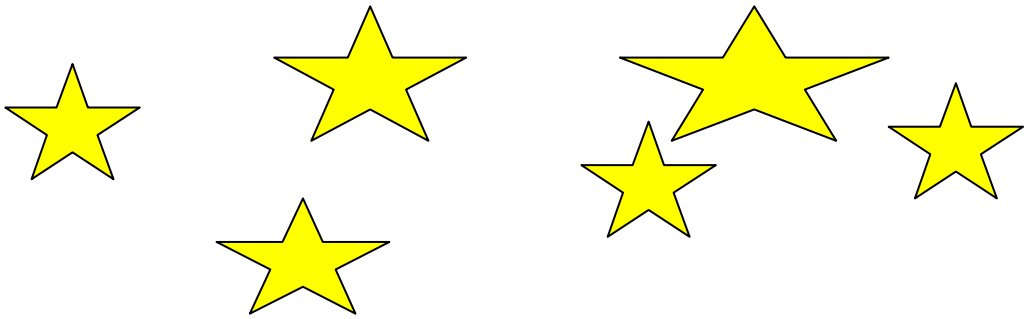

Ćwiczenie 2

Które gwiazdy, przedstawione na rysunku są tej samej wielkości?

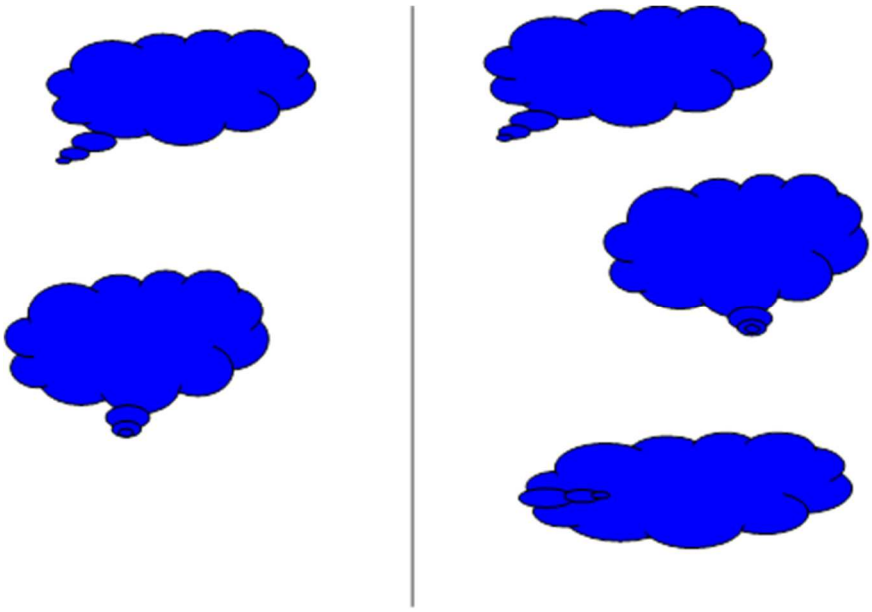

Ćwiczenie 3

Zaznacz identyczne chmury.

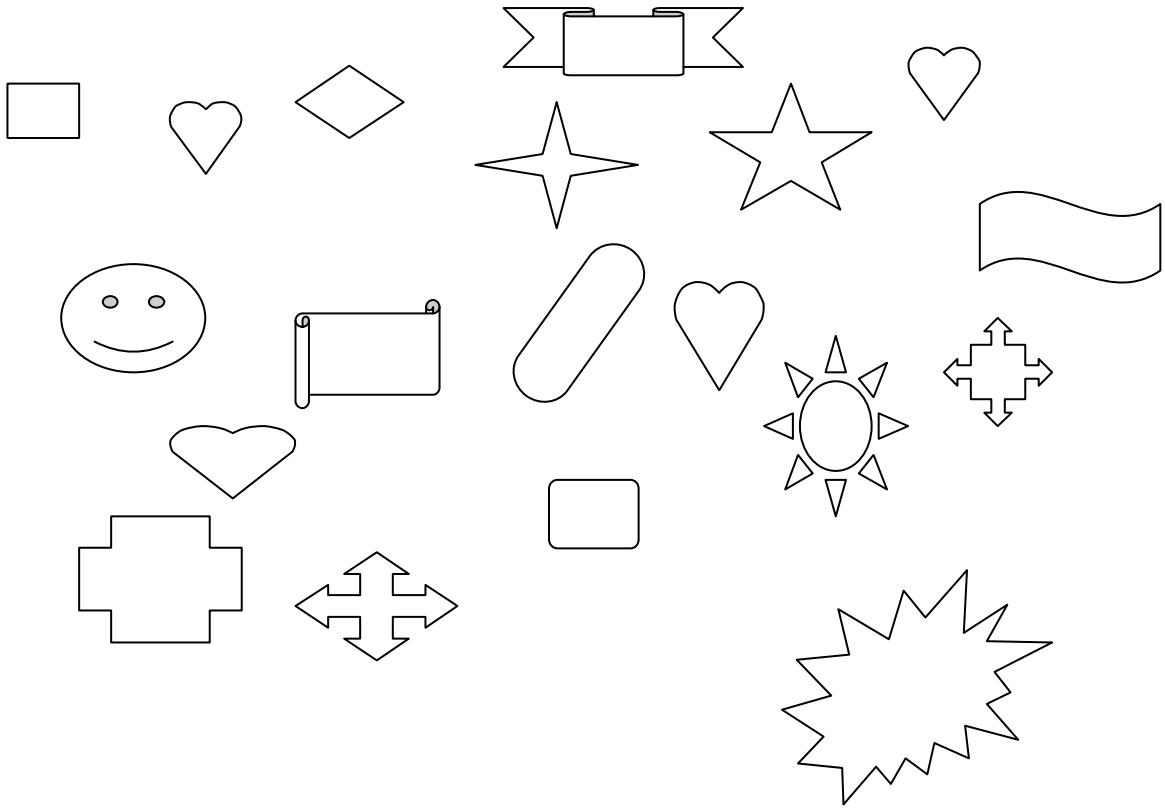

Ćwiczenie 4

Wśród wielu przedmiotów wskaż te, o takim samym kształcie.

Ćwiczenia zostały opracowane na podstawie materiałów znajdujących się na stronie:

arkaprzyszłości.pl